プログラミングプリントⅣ

①

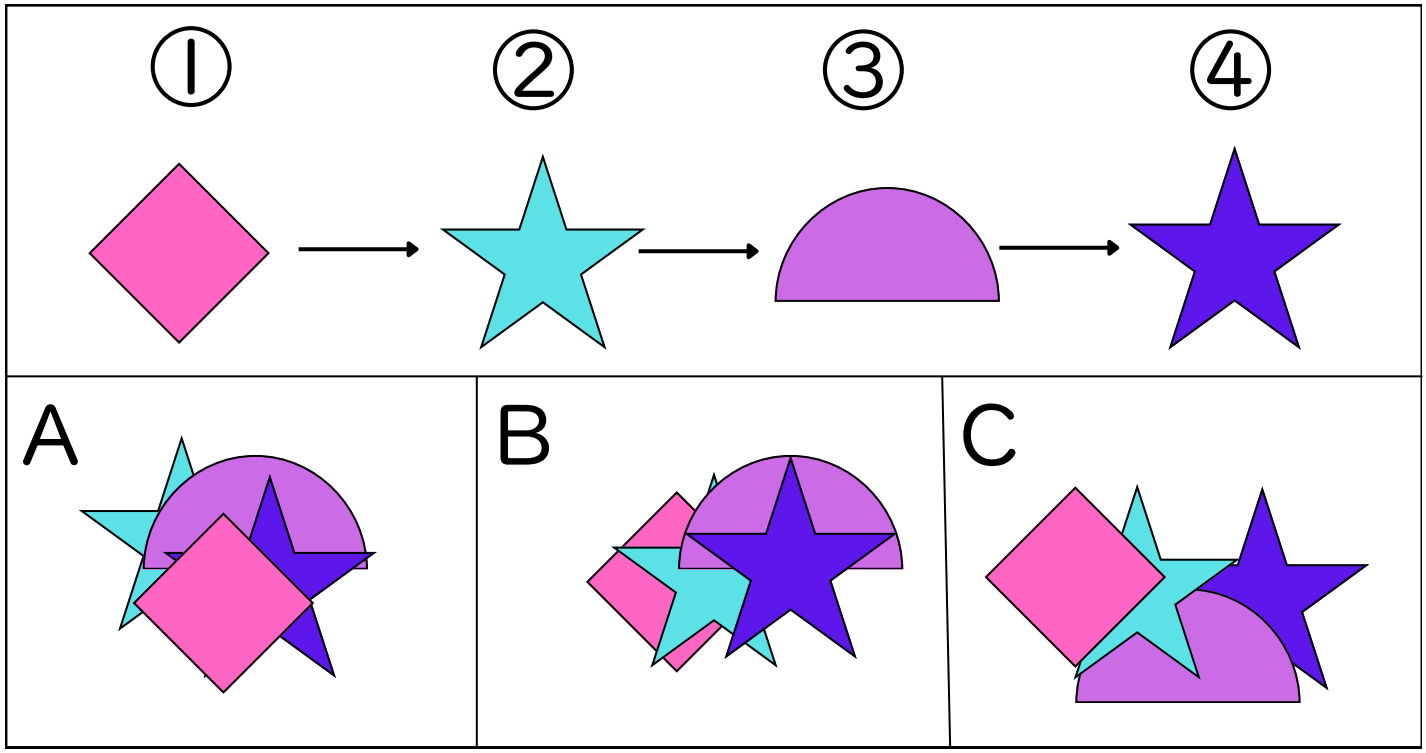

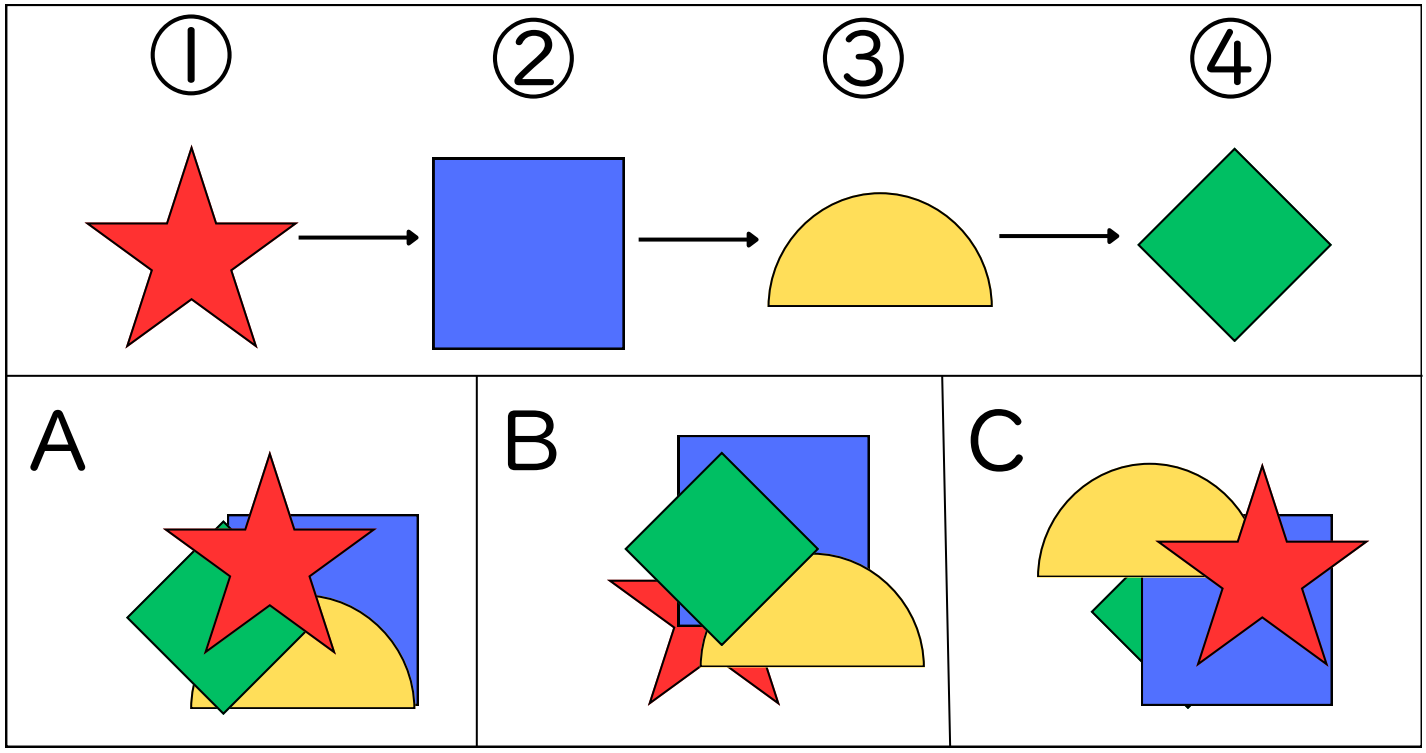

から順に形を上に置いたとき、最後はどのような形になっているか、下の選択肢から選びましょう。